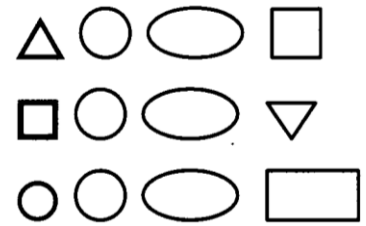

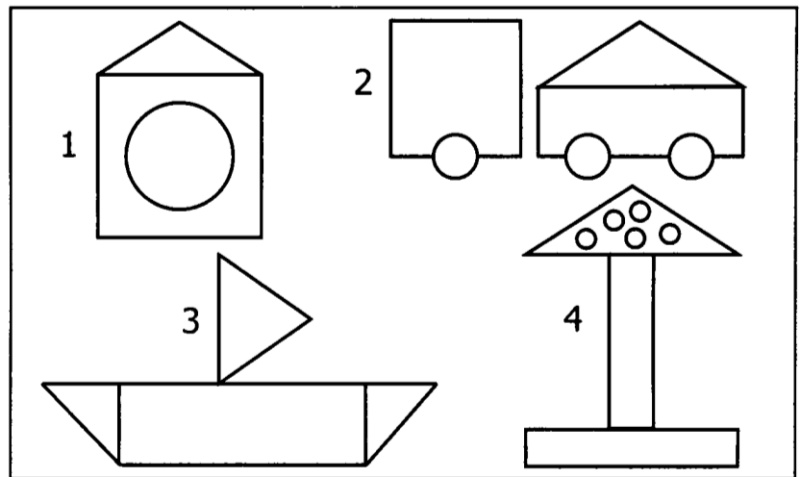
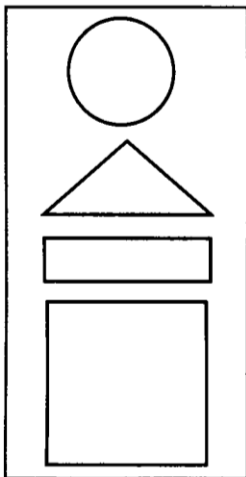


Склад предметів

1. Із яких груп геометричних фігур складено малюнок?



2. Який предмет складено з цих геометричних фігур? (Розмір фігур можна змінювати)



3. Яких фігур не вистачає, щоб клумби були однакові?

